<u>TASQUES MATEMÀTIQUES 18 DE MAIG.</u> PODEU CERCAR INFORMACIÓ A GOOGLE

1-

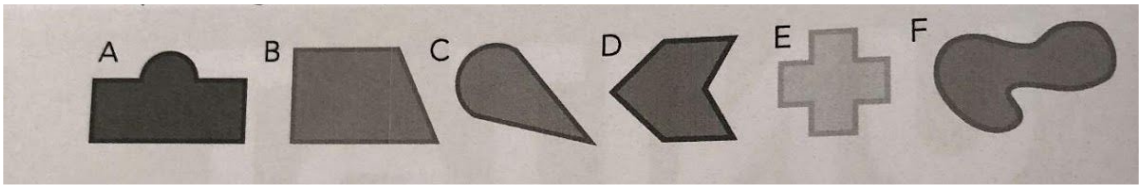

Quines d'aquestes figures són polígons?

2-

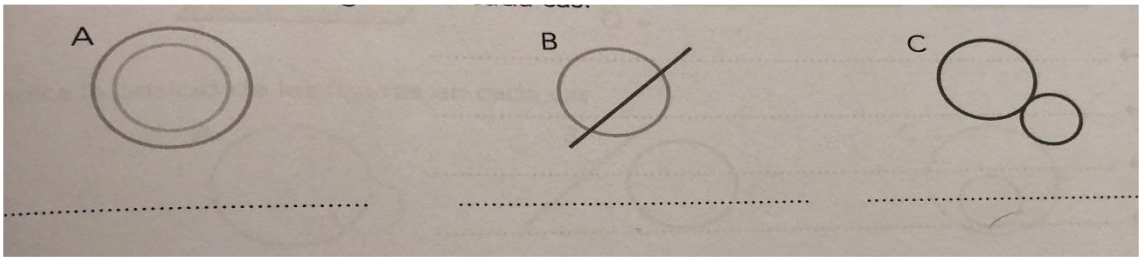

Indica la posició de les figures en cada cas.

3-

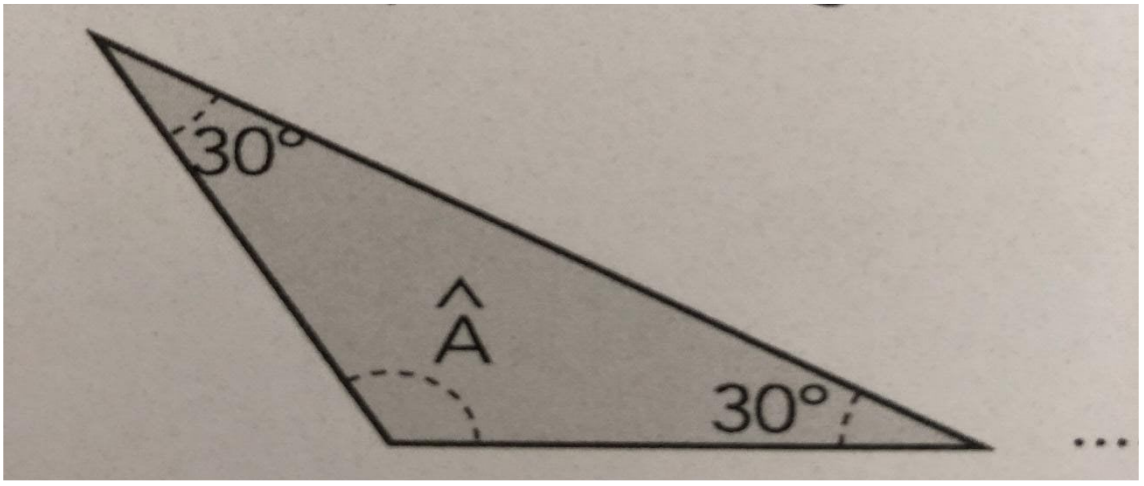

Calcula quant fa l'angle "A" tenint en compte que tots els angles d'un triangle han de sumar <u>sempre</u> 180 graus.

4.-

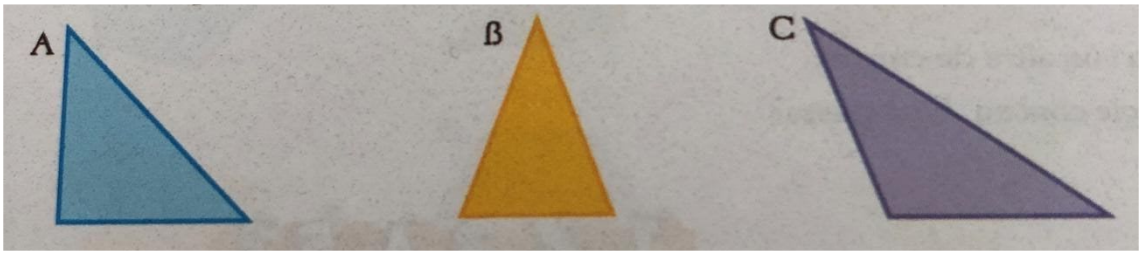

Classifica aquests triangles segons els costats i els angles: